Konal(a) zkoušku ☐ Vyloučen(a) ☐ Nepřítomen(na) či nedokončil(a) ☐

MATEMATIKA 7B

Jméno a příjmení

DIDAKTICKÝ TEST – STRANA 1–4

1

2

2.1

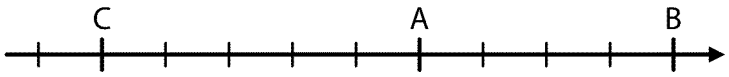

2.2

3

Uveďte postup řešení.

3.1

3.2

4

4.1

4.2

5

5.1 5.2 5.3

6

Uveďte postup řešení.

6.1

6.2

7

Uveďte postup řešení.

7.1

7.2

8 Obtáhněte vše propisovací tužkou.

8.1–8.2

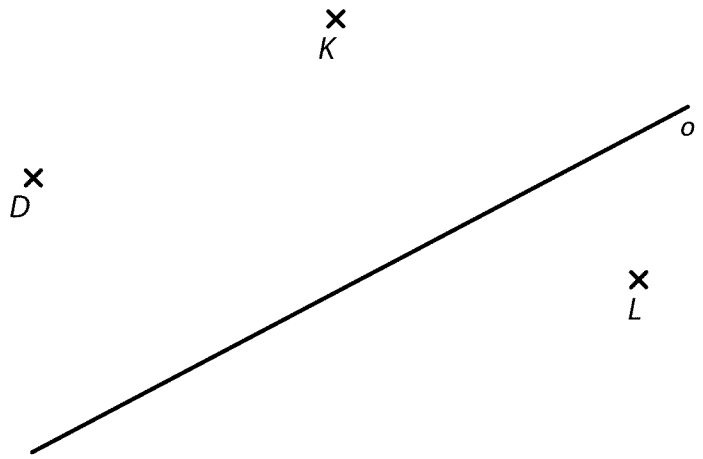

9 Obtáhněte vše propisovací tužkou.

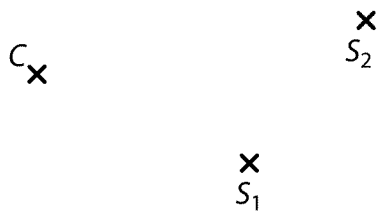

10	A	N
10.1		
10.2		
10.3		

	A	B	C	D	E
11					
12					
13					
14					

15	A	B	C	D	E	F
15.1						
15.2						
15.3						

16	16.1	16.2	16.3